Grado 1 Unidad 2
Lección 21
CC BY 2021 Illustrative Mathematics®

Unit 2 Lesson 21: Día 4 de centros

WU Conversación numérica: Valores desconocidos (Warm up)

Student Task Statement

Encuentra mentalmente el valor desconocido.

- $4 + \square = 5$
- $5 - \square = 4$
- $6 + \square = 8$
- $8 - \square = 6$

1 Conozcamos “Acertijos numéricos: Hasta 10"

Student Task Statement

2 Centros: Momento de escoger

Student Task Statement

Escoge un centro.

Captura cuadrados

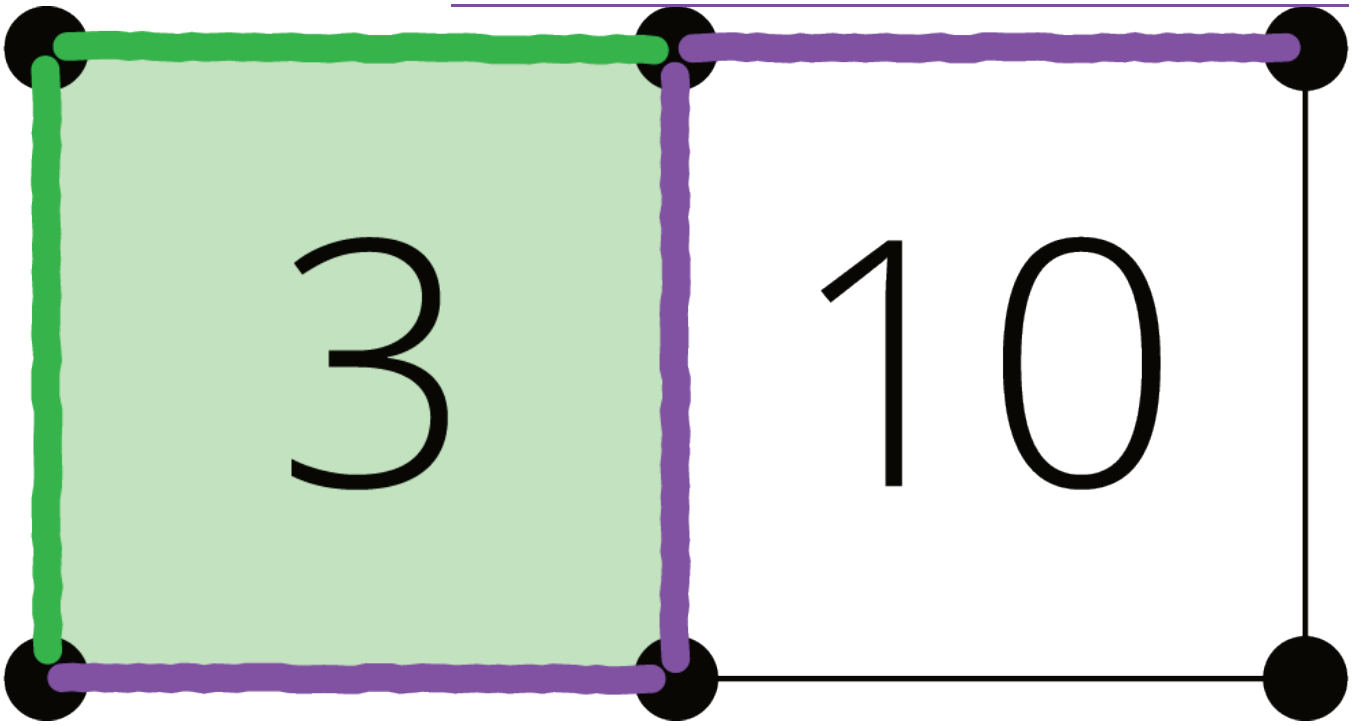

Historias matemáticas

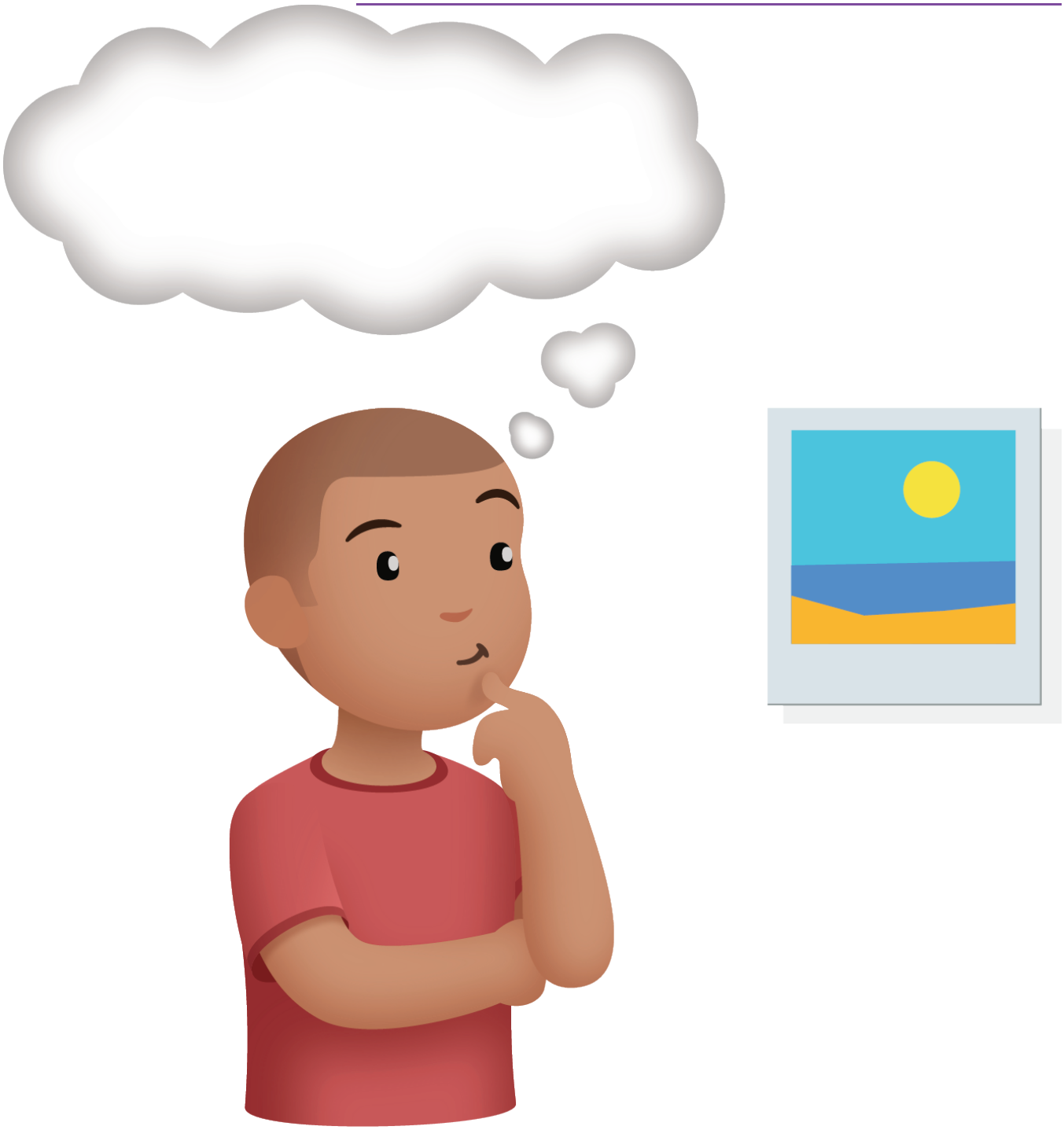

Qué hay a mis espaldas

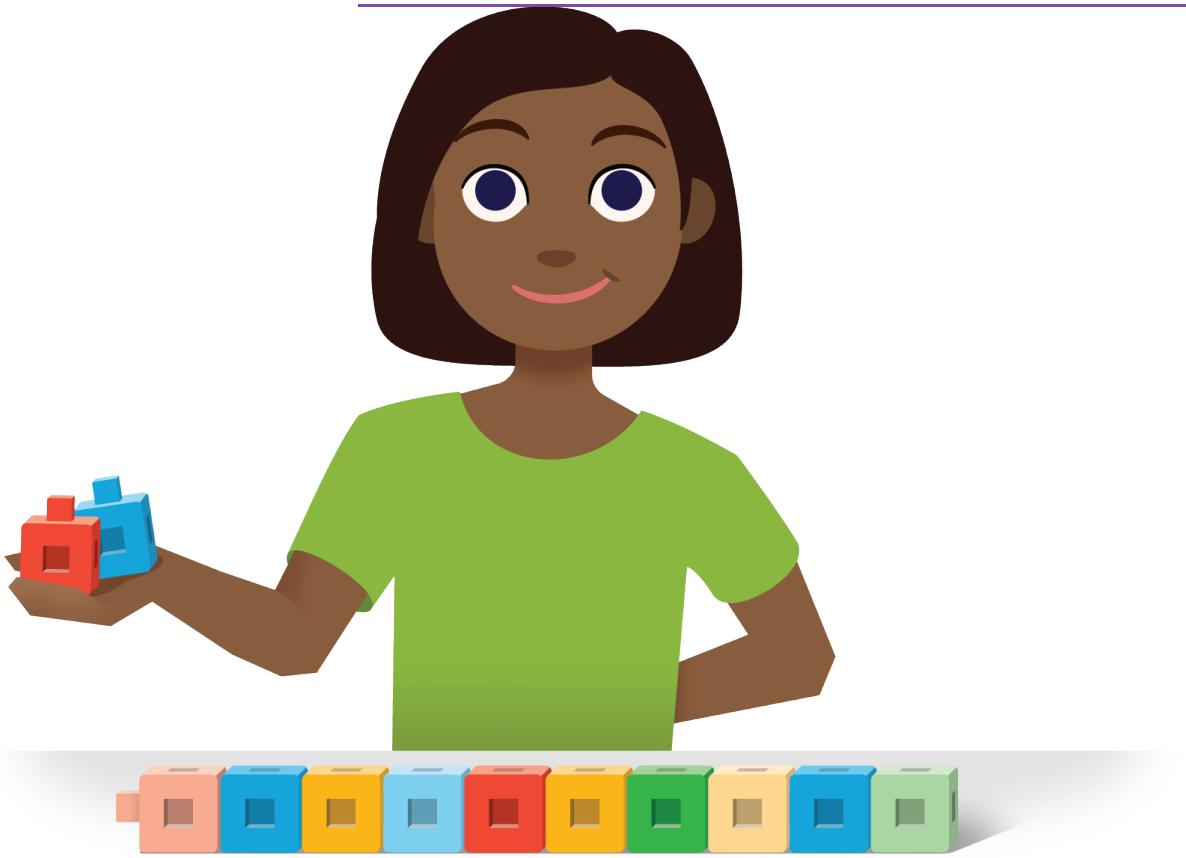